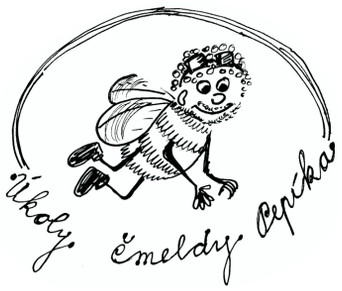

MŠ:

Příjmení:

Jméno: **Věk:**

ÚKOL č. 1

Označ Čmeldovi Pepíkovi největší trojúhelník, nejmenší trojúhelník, největší kruh a nejmenší kruh.

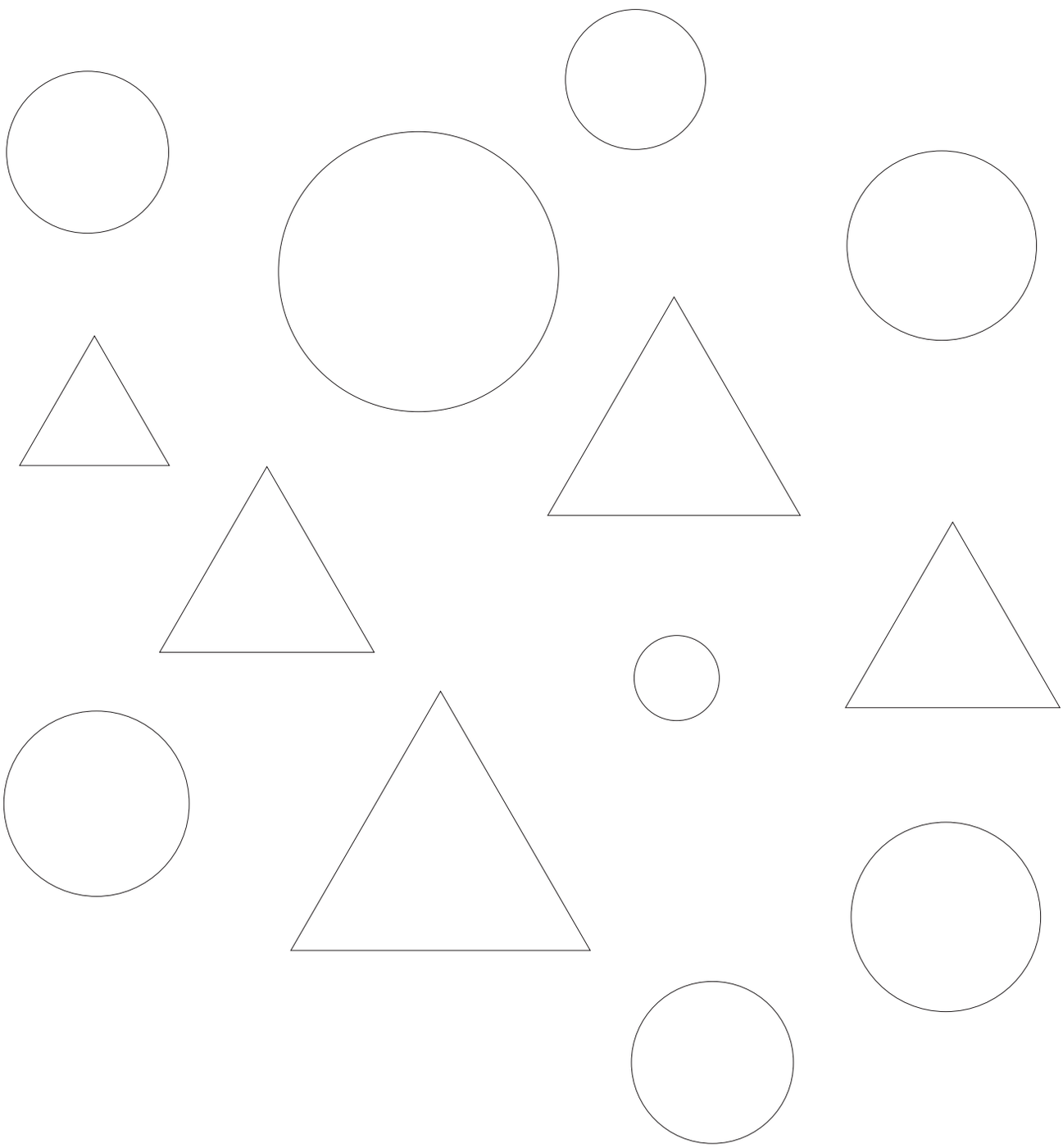

Počet bodů 2

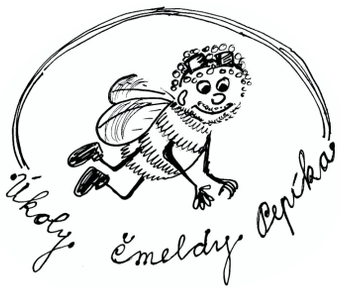

MŠ:

Příjmení:

Jméno: **Věk:**

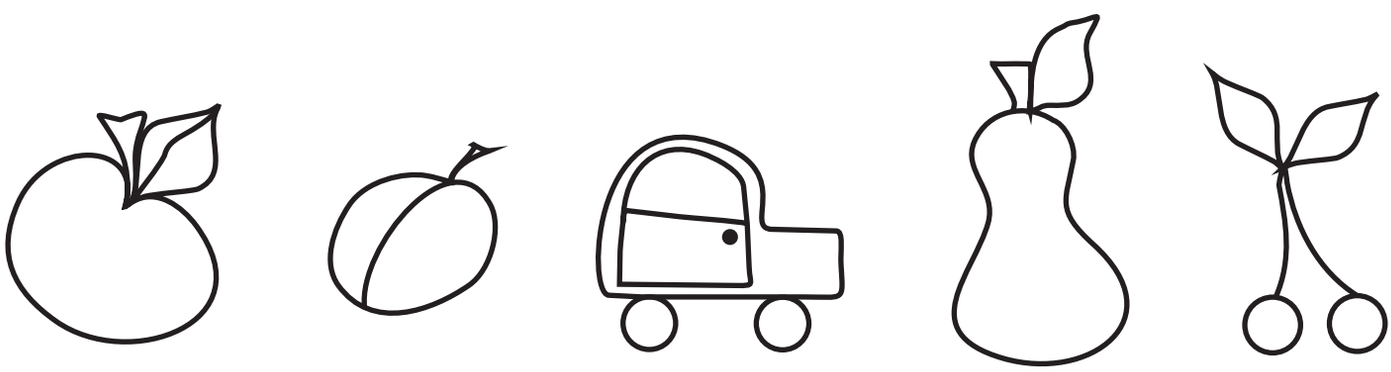

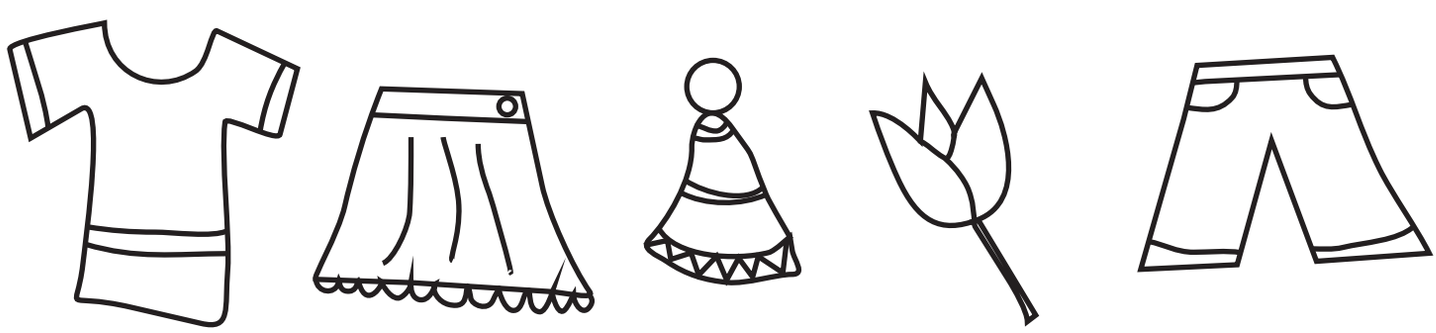

ÚKOL č. 2

Pomoz Čmeldovi Pepíkovi v každé řadě vyškrtnout symbol, který mezi ostatní nepatří.

1 2 A 3 5

Počet bodů 3

MŠ:

Příjmení:

Jméno: Věk:

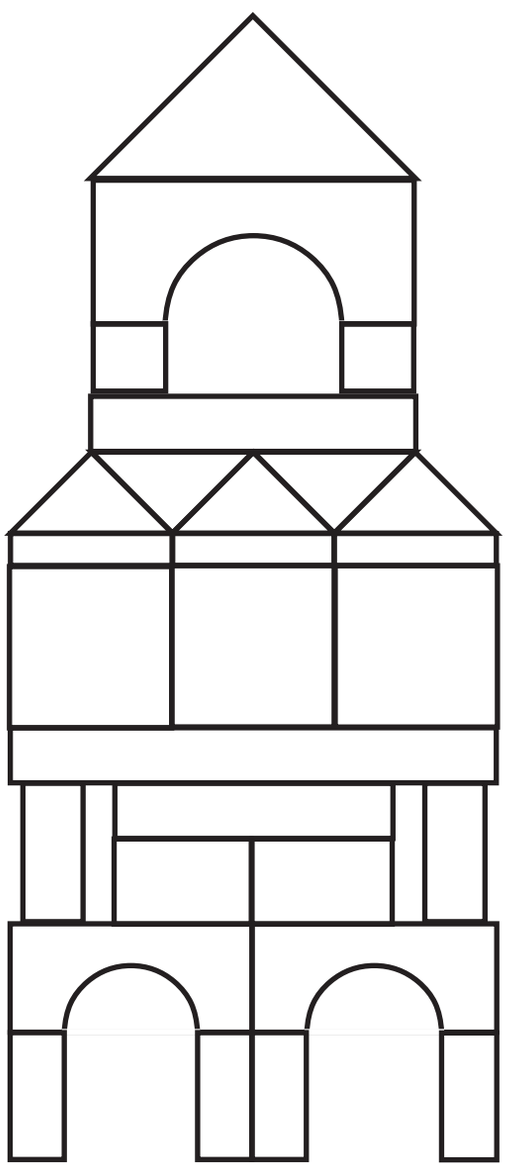

ÚKOL č. 3

Čmelda Pepík chce mít obrázek domečeku z kostek pěkně barevný.
Vybarvi všechny trojúhelníky červeně, obdélníky modře a čtverce žlutě.

Počet bodů 4